Themawerkblad – Sinterklaas

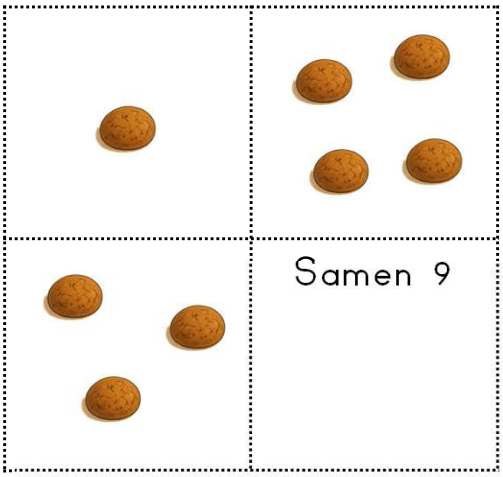

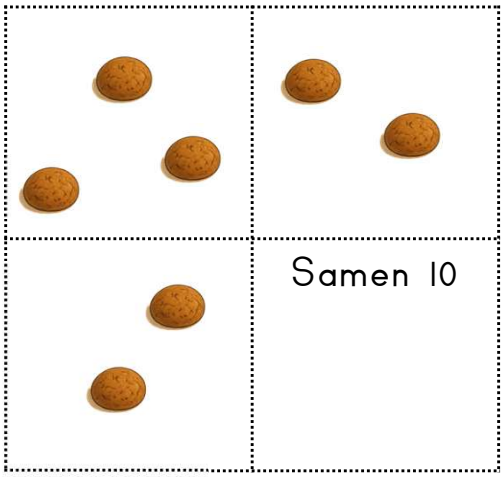

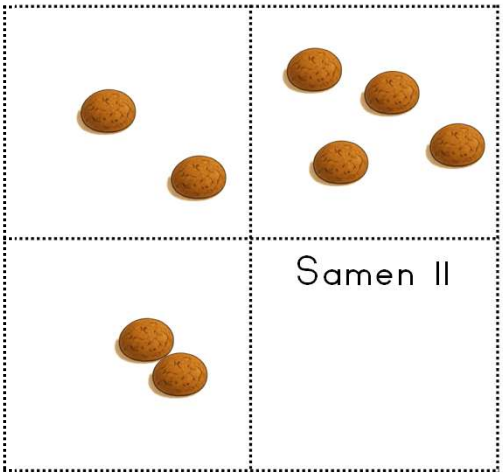

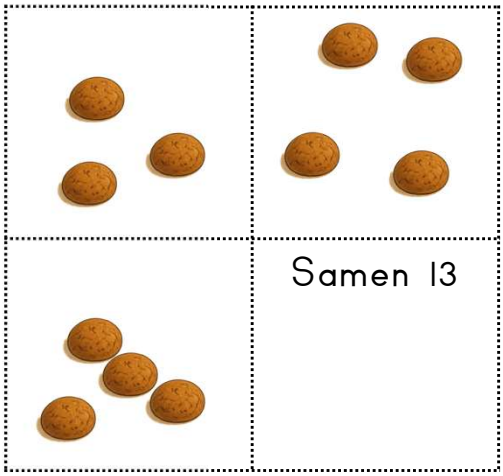

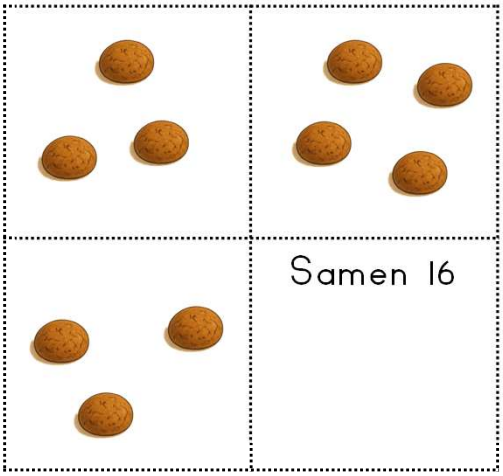

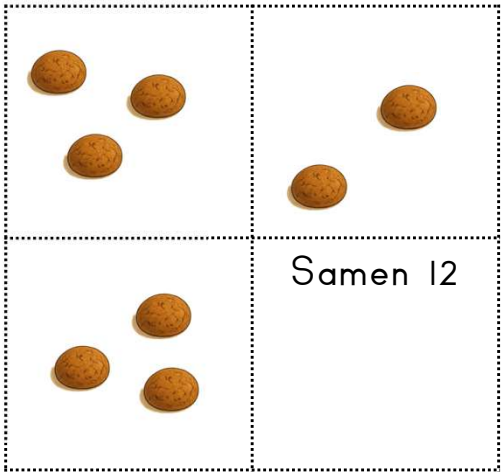

In elk groot vierkant zie je drie vakjes met een aantal pepernoten erin. In het vierde vakje staat een cijfer. Tel de pepernoten bij elkaar op door handig te rekenen. Teken in het lege vakje hoeveel pepernoten er nog bij moeten om het cijfer te krijgen, dit is namelijk het totaal.